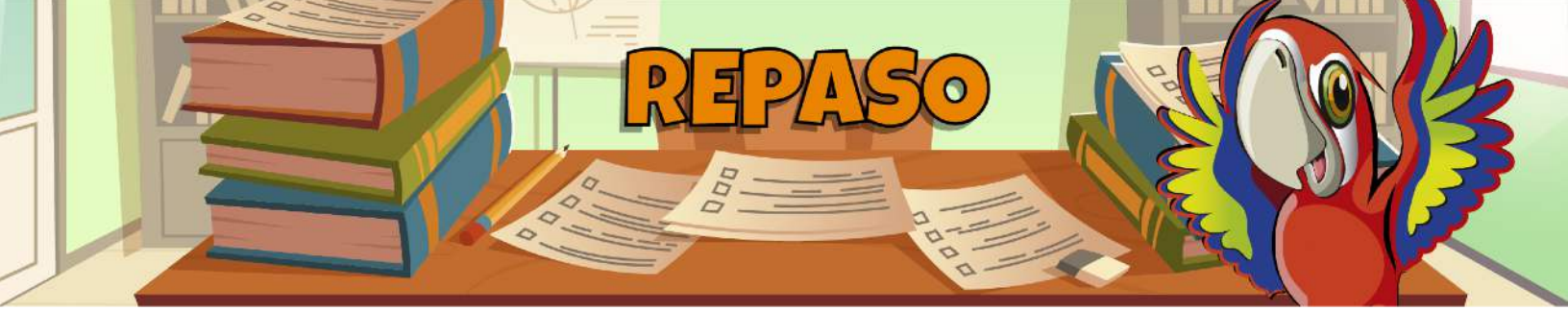

© Derechos Reservados 2021. Fundación Libro Mágico

¿QUÉ HORA ES?

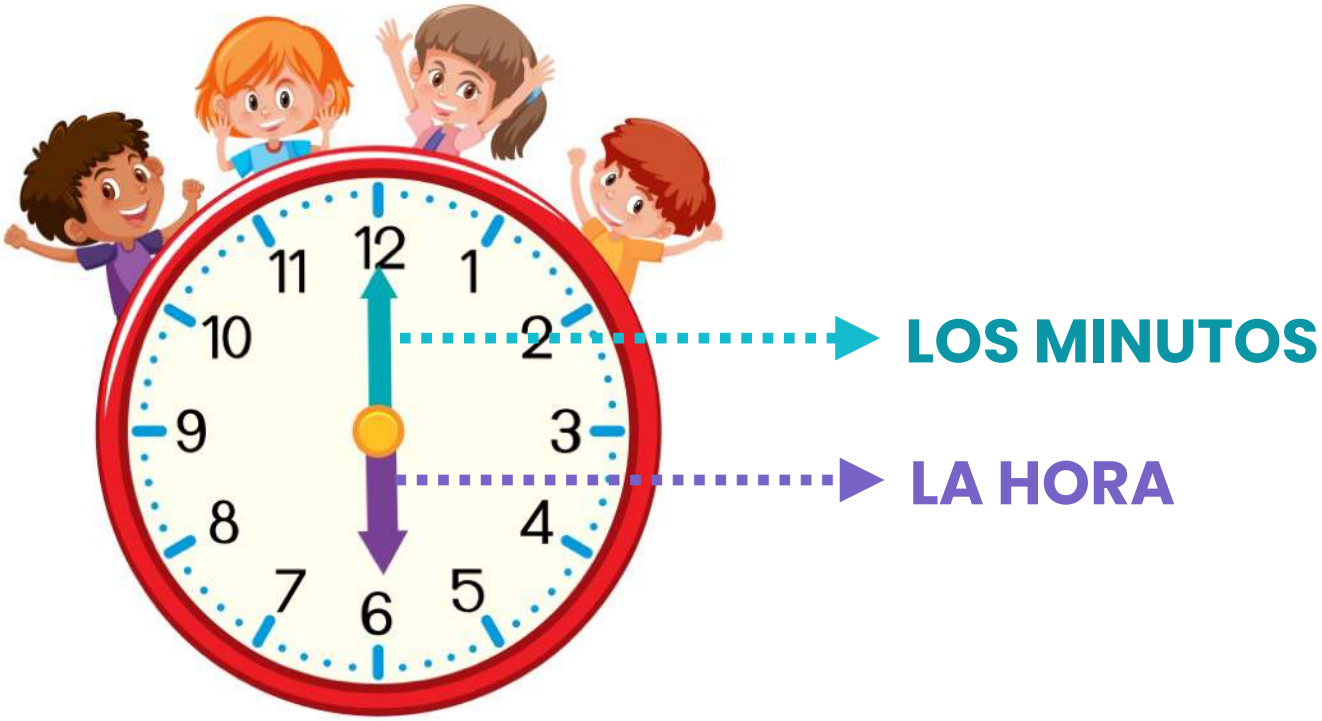

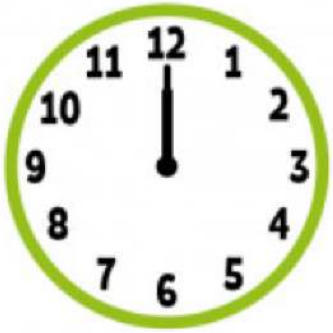

Son las 12 en punto

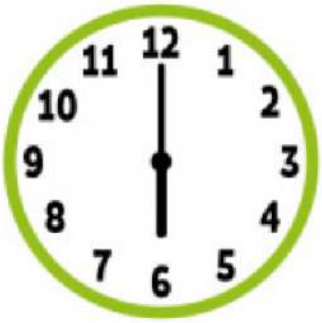

Son las 6 en punto

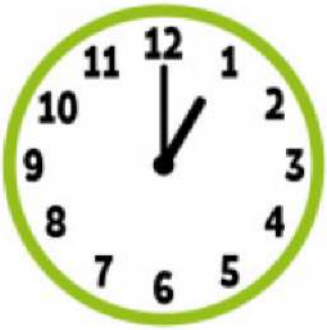

Es la 1 en punto

© DERECHOS RESERVADOS. FUNDACIÓN LIBRO MÁGICO

1. Practiquemos la hora en punto.

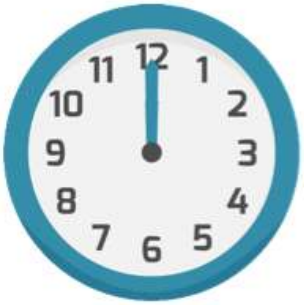

12:00

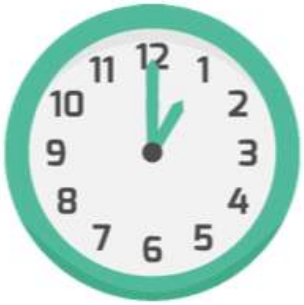

1:00

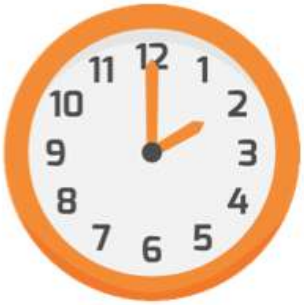

2:00

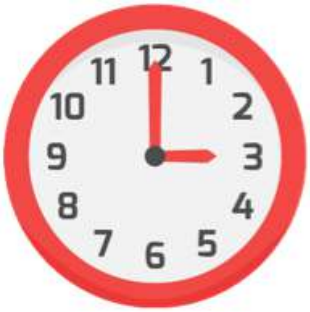

3:00

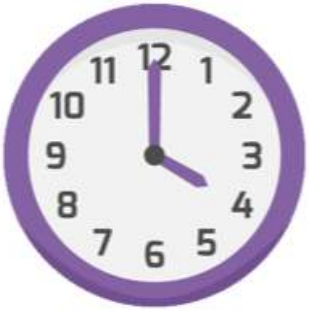

4:00

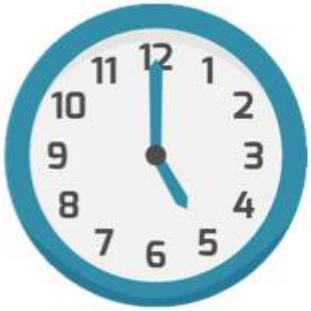

5:00

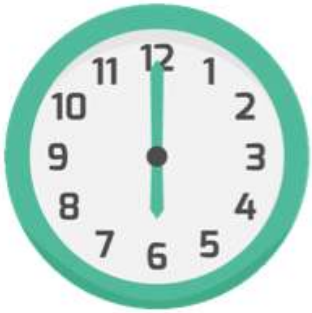

6:00

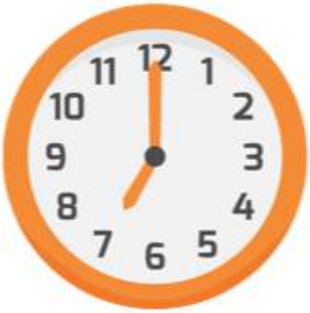

7:00

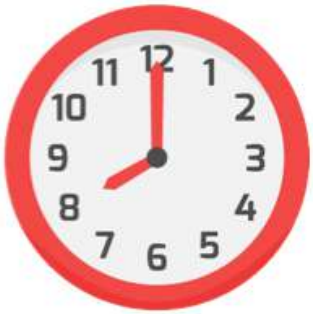

8:00

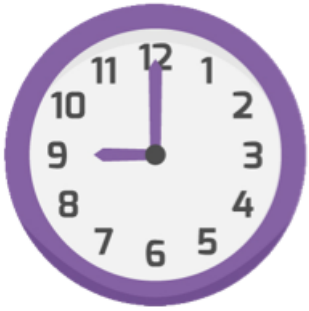

9:00

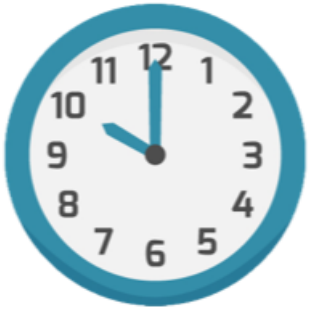

10:00

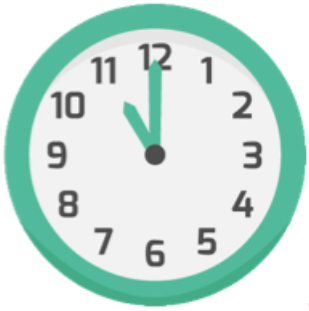

11:00

© DERECHOS RESERVADOS. FUNDACIÓN LIBRO MÁGICO

2.

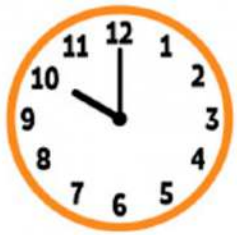

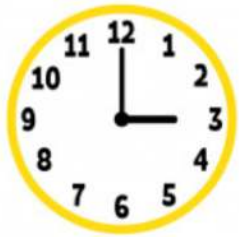

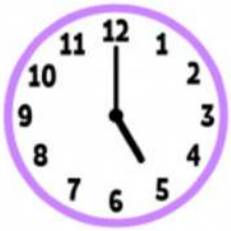

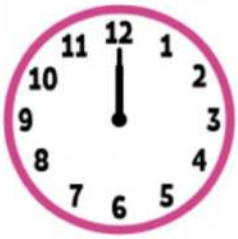

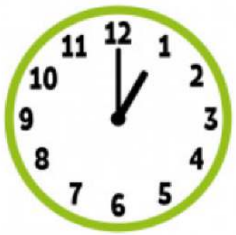

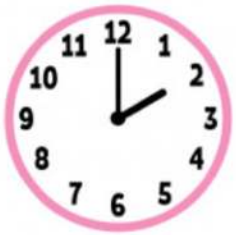

Practiquemos la hora en punto. Une el reloj de la izquierda que marca la hora en punto indicada en la columna derecha.

2:00

12:00

1:00

5:00

3:00

10:00

© DERECHOS RESERVADOS. FUNDACIÓN LIBRO MÁGICO

3. Colorea la caja que contiene la hora indicada por cada reloj

9:00 12:00 10:00	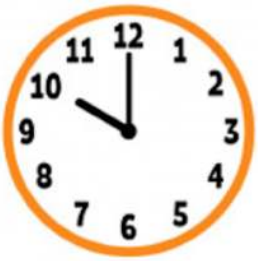
6:00 12:00 8:00	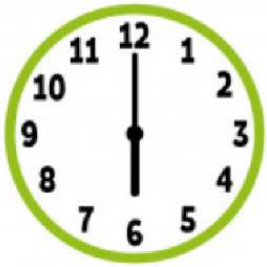
1:00 3:00 12:00	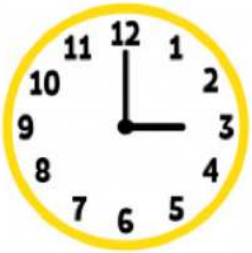
5:00 12:00 4:00	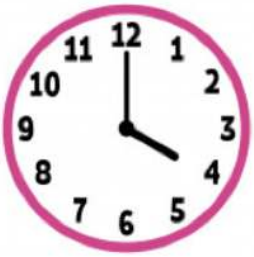
9:00 10:00 8:00	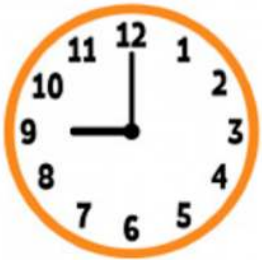
5:00 4:00 12:00	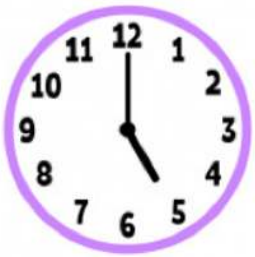
2:00 1:00 3:00	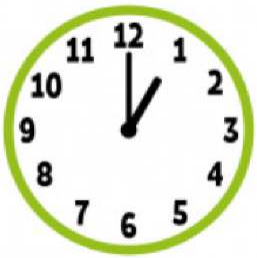
6:00 8:00 12:00	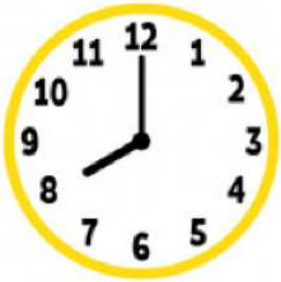
10:00 11:00 12:00	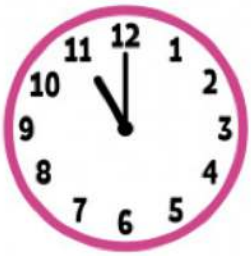
9:00 6:00 12:00	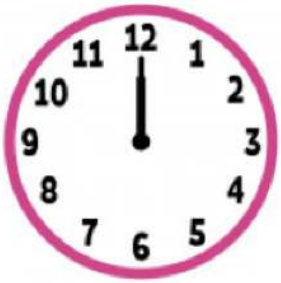
7:00 6:00 8:00	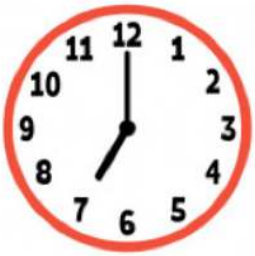
1:00 2:00 12:00	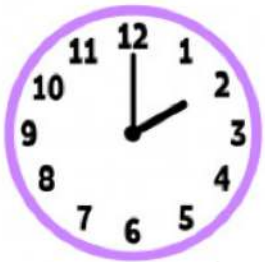

© DERECHOS RESERVADOS. FUNDACIÓN LIBRO MÁGICO

4.

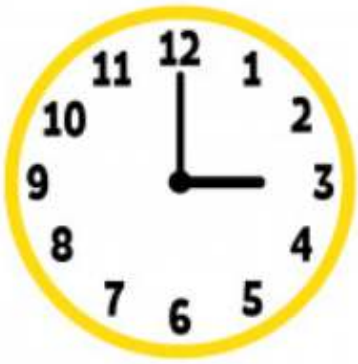

Escribe en la alarma la hora marcada por cada reloj.

3:00

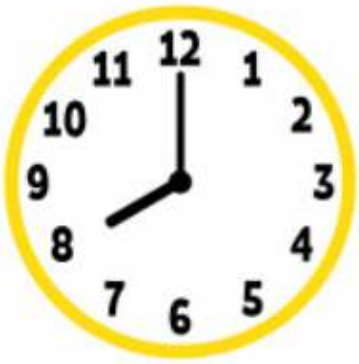

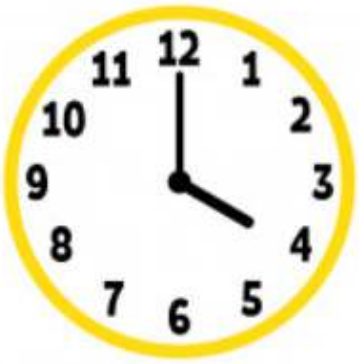

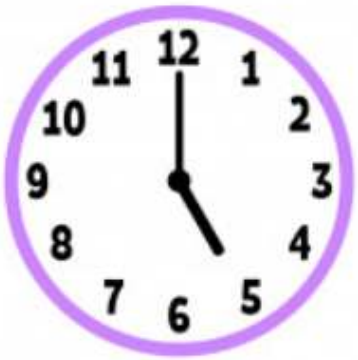

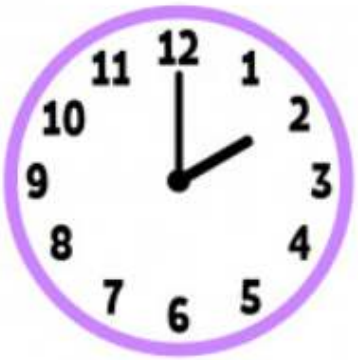

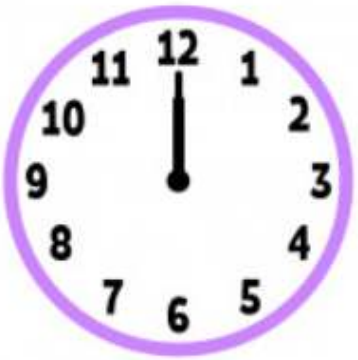

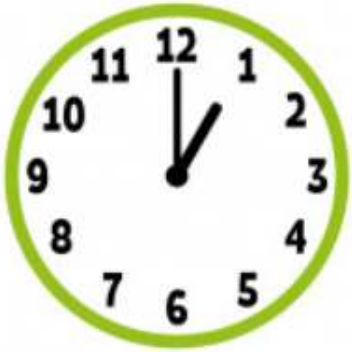

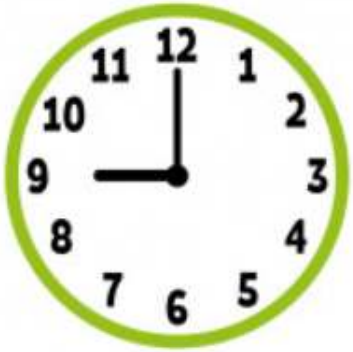

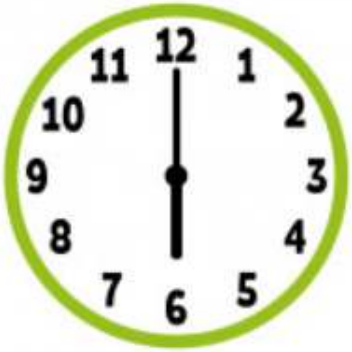

© DERECHOS RESERVADOS. FUNDACIÓN LIBRO MÁGICO

La hora y media

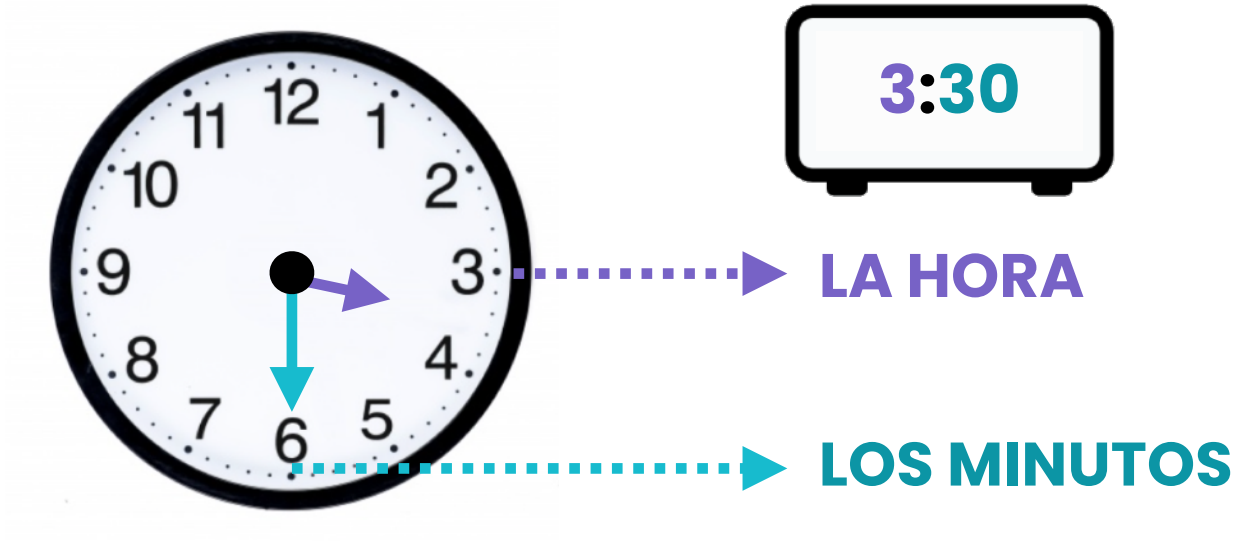

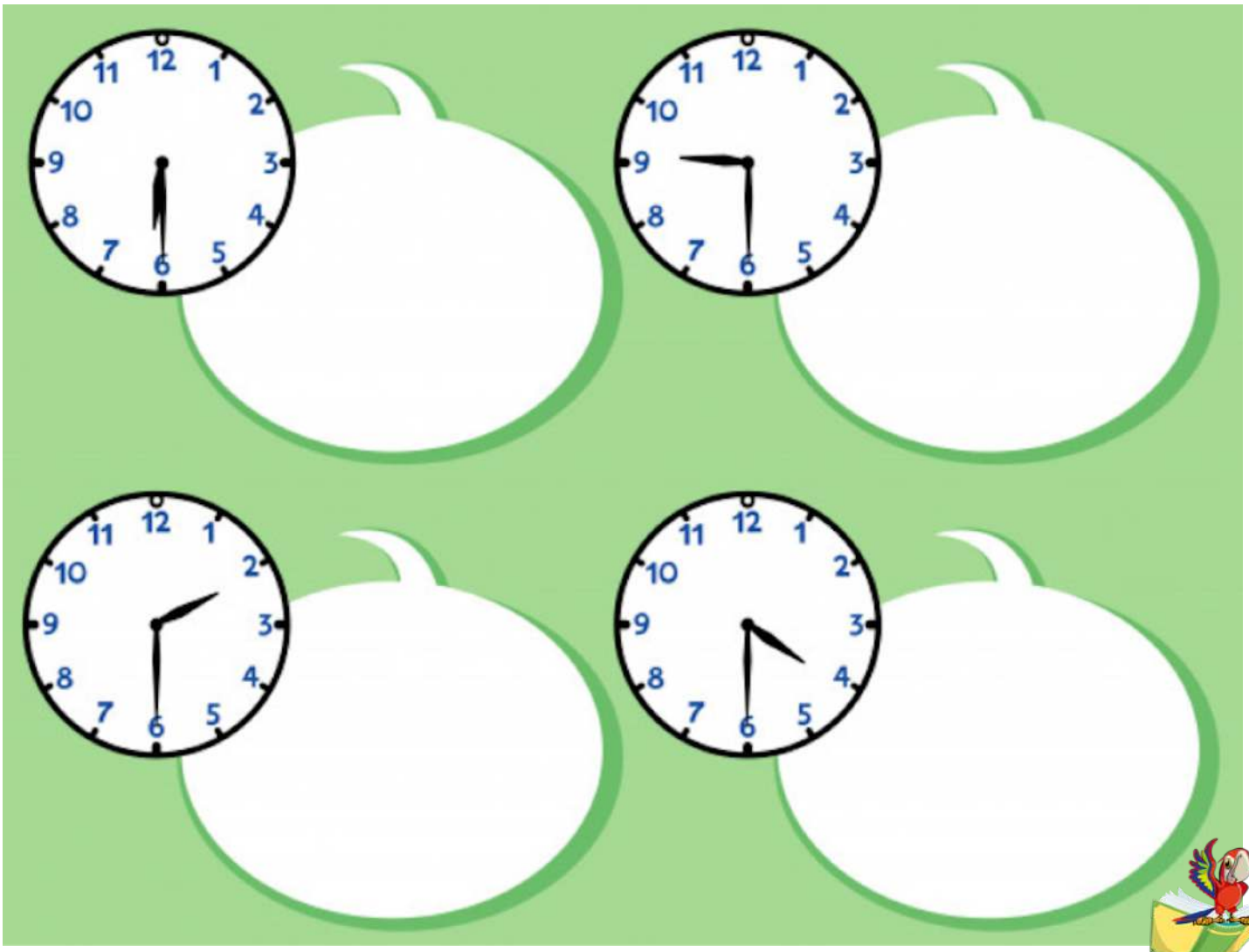

© DERECHOS RESERVADOS. FUNDACIÓN LIBRO MÁGICO

4.

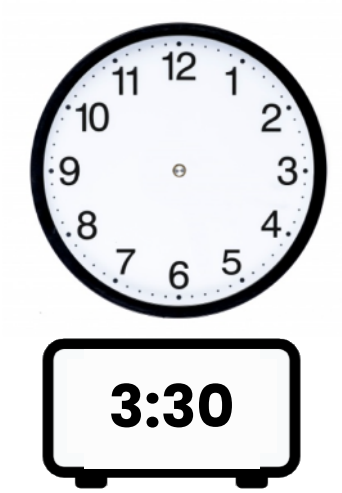

Dibuja las manecillas del reloj de acuerdo con la hora indicada en cada una de las alarmas.

3:30

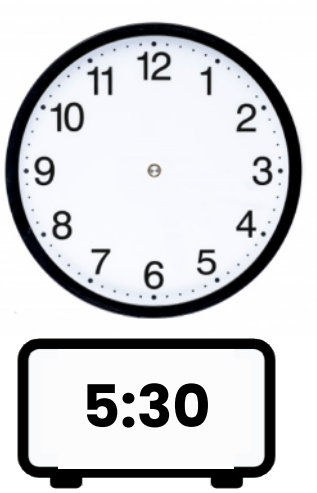

5:30

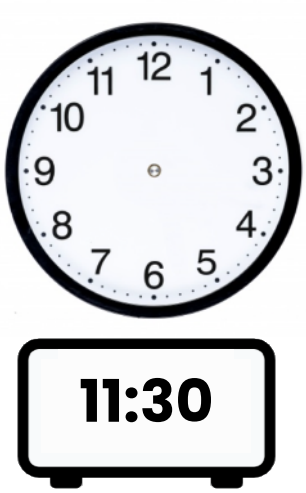

11:30

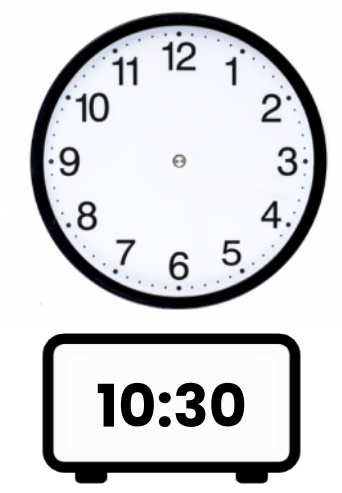

10:30

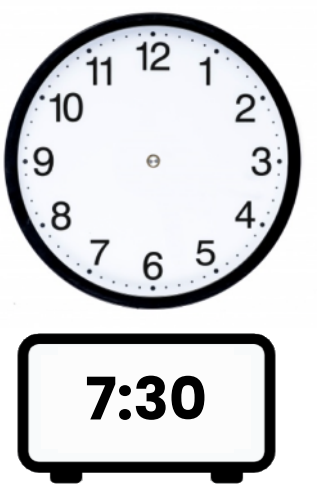

7:30

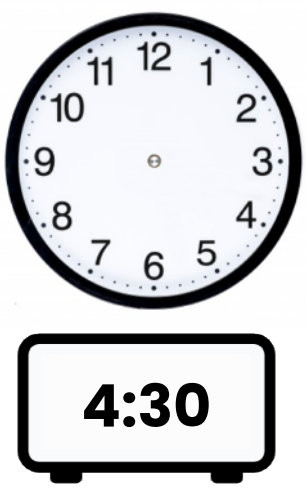

4:30

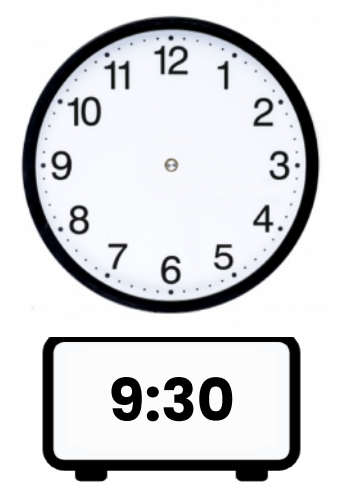

9:30

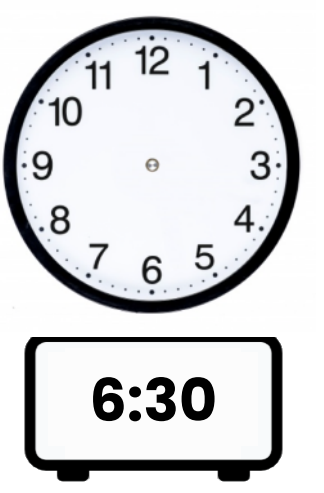

6:30

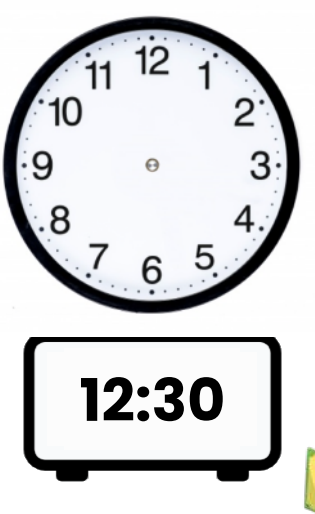

12:30

© DERECHOS RESERVADOS. FUNDACIÓN LIBRO MÁGICO

Los minutos

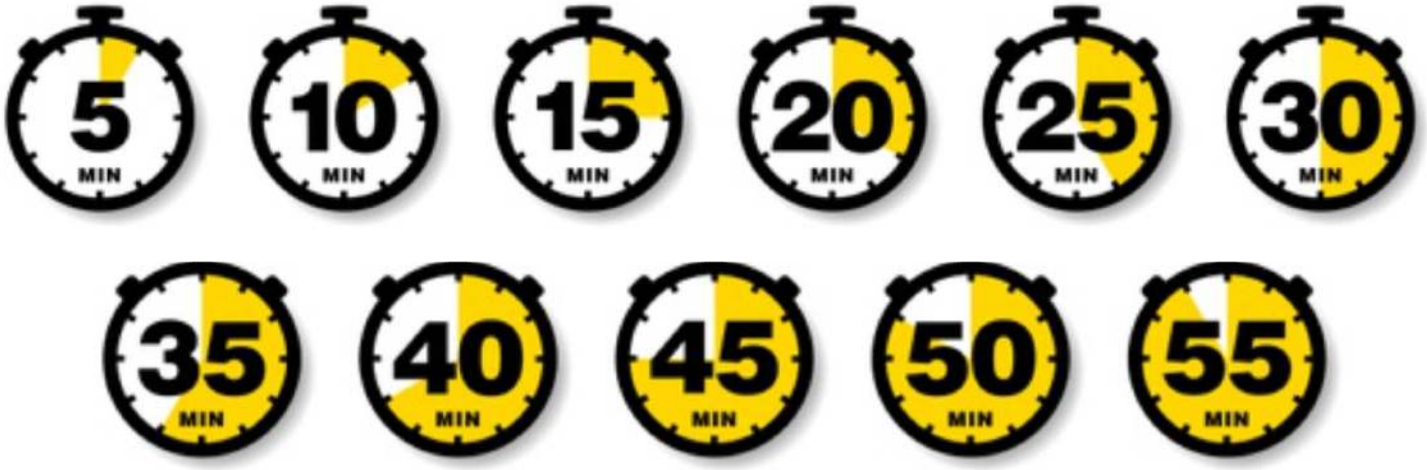

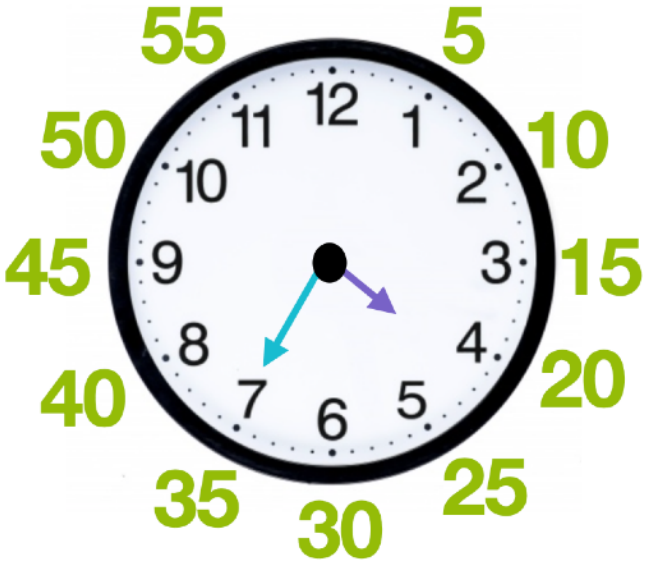

Aprende los números de 5 en cinco para aprender a leer los minutos en el reloj.

4:35

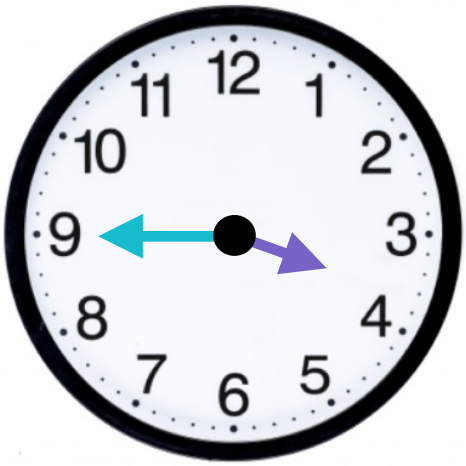

3:45

© DERECHOS RESERVADOS. FUNDACIÓN LIBRO MÁGICO

5.

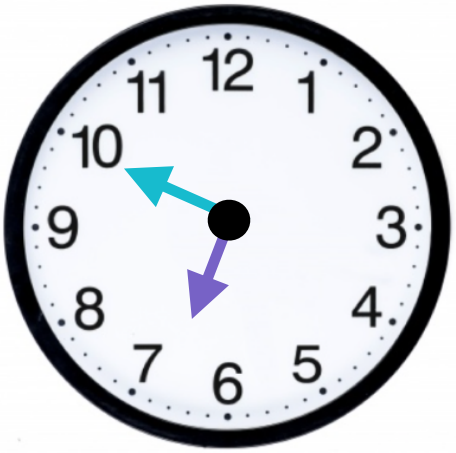

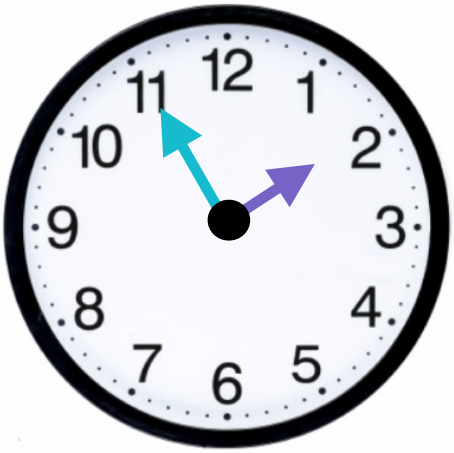

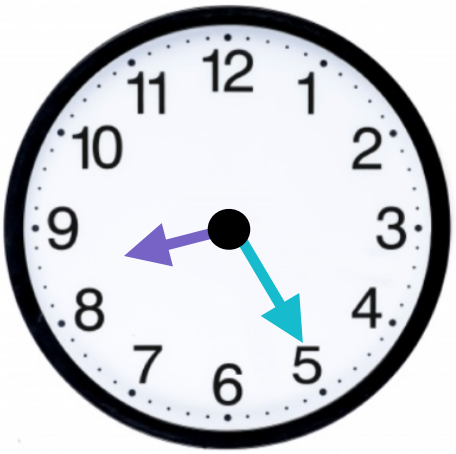

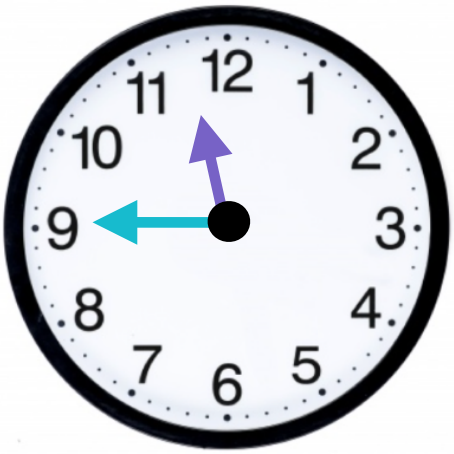

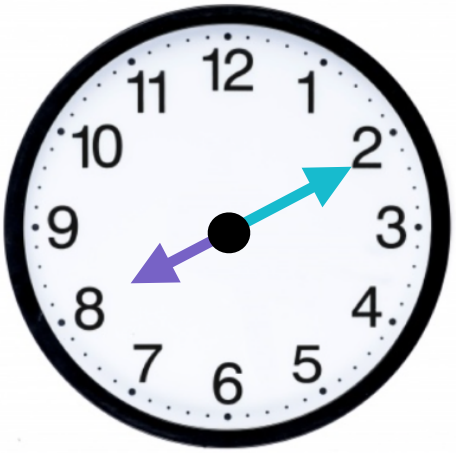

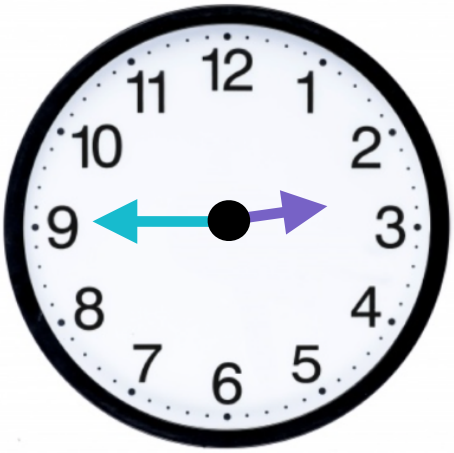

Escribe la hora en la alarma de acuerdo con lo que indica cada reloj.

© DERECHOS RESERVADOS. FUNDACIÓN LIBRO MÁGICO

6. Dibuja las manecillas del reloj de acuerdo con la hora indicada en cada una de las alarmas.

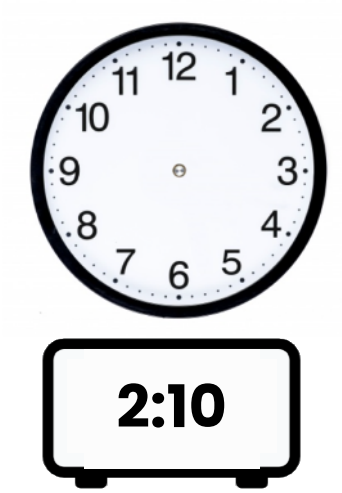

2:10

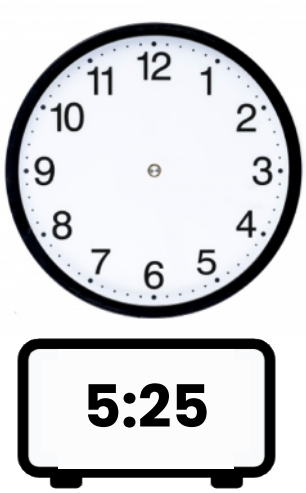

5:25

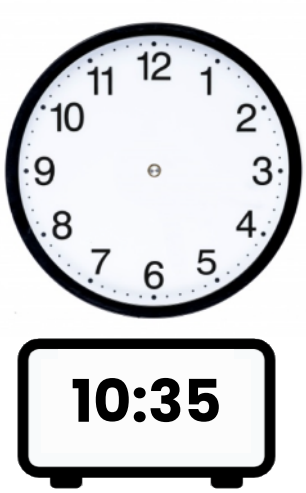

10:35

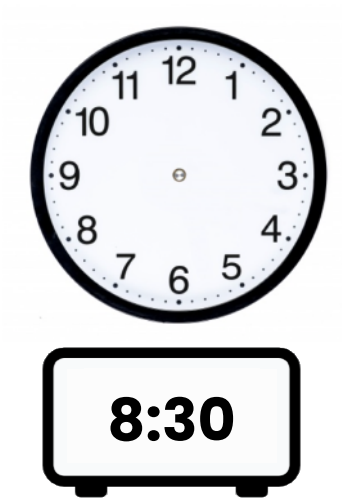

8:30

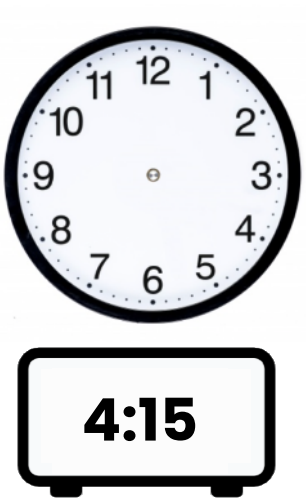

4:15

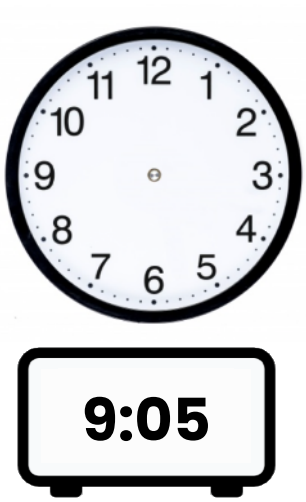

9:05

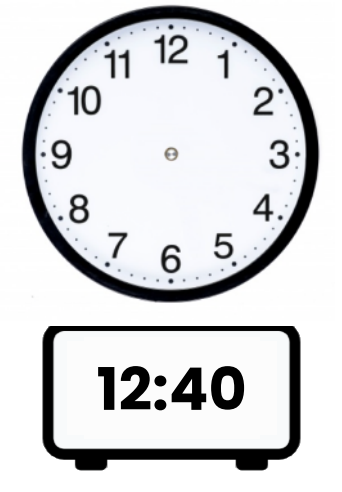

12:40

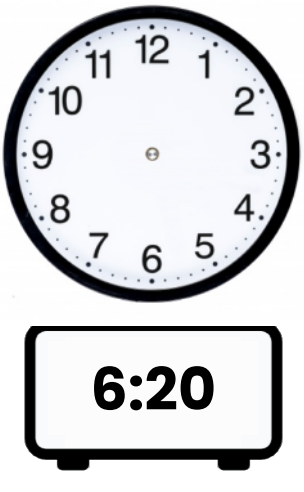

6:20

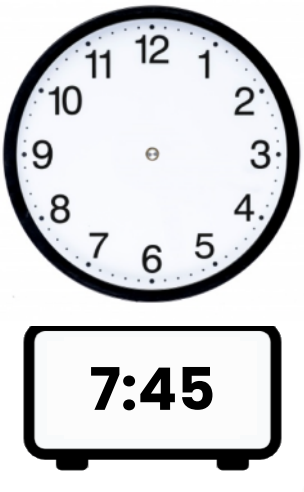

7:45

© DERECHOS RESERVADOS. FUNDACIÓN LIBRO MÁGICO

7. Practica la hora en contexto, uniendo la hora correcta al niño o niña que realiza la acción indicada.

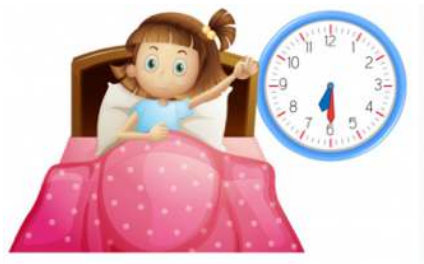

Alicia almuerza a las 12:30.

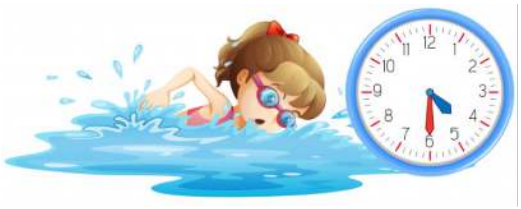

Pedro hace su experimento a las 12:15.

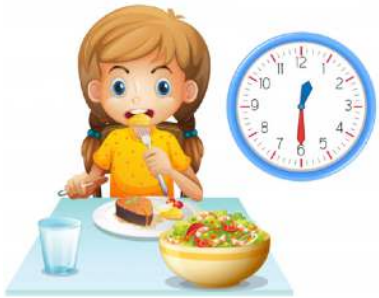

Joaquín lee todos los días a las 8:30.

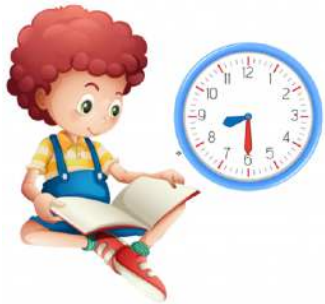

Elena nada a las 4:30.

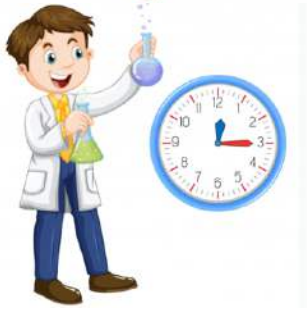

Ana se levanta a las 6:30.